Matemática Pre-Universitaria

Matricula: _____ Nombre: _____Grupo:_____

1. DETERMINA EL <u>MÁXIMO COMÚN DIVISOR</u>, EN RECUADRO QUE CORRESPONDA

Casos	**Máximo Común Divisor**
$\mathbf{12, 18\ y\ 30}$	
$\mathbf{18, 24\ y\ 36}$	
$\mathbf{30, 42\ y\ 90}$	

2. DETERMINA EL <u>MINIMO COMÚN MULTIPLO</u>, EN RECUADRO QUE CORRESPONDA

Casos	Mínimo Común Múltiplo
$12, 18\ y\ 24$	
$10, 20\ y\ 40$	
$30, 45\ y\ 60$	